Chapitre IV

La translation

Sommaire

Situation initiale : Deux symétries axiales consécutives 192
Situation initiale : Pavage du plan 193

Deux symétries axiales consécutives — Épisode 1

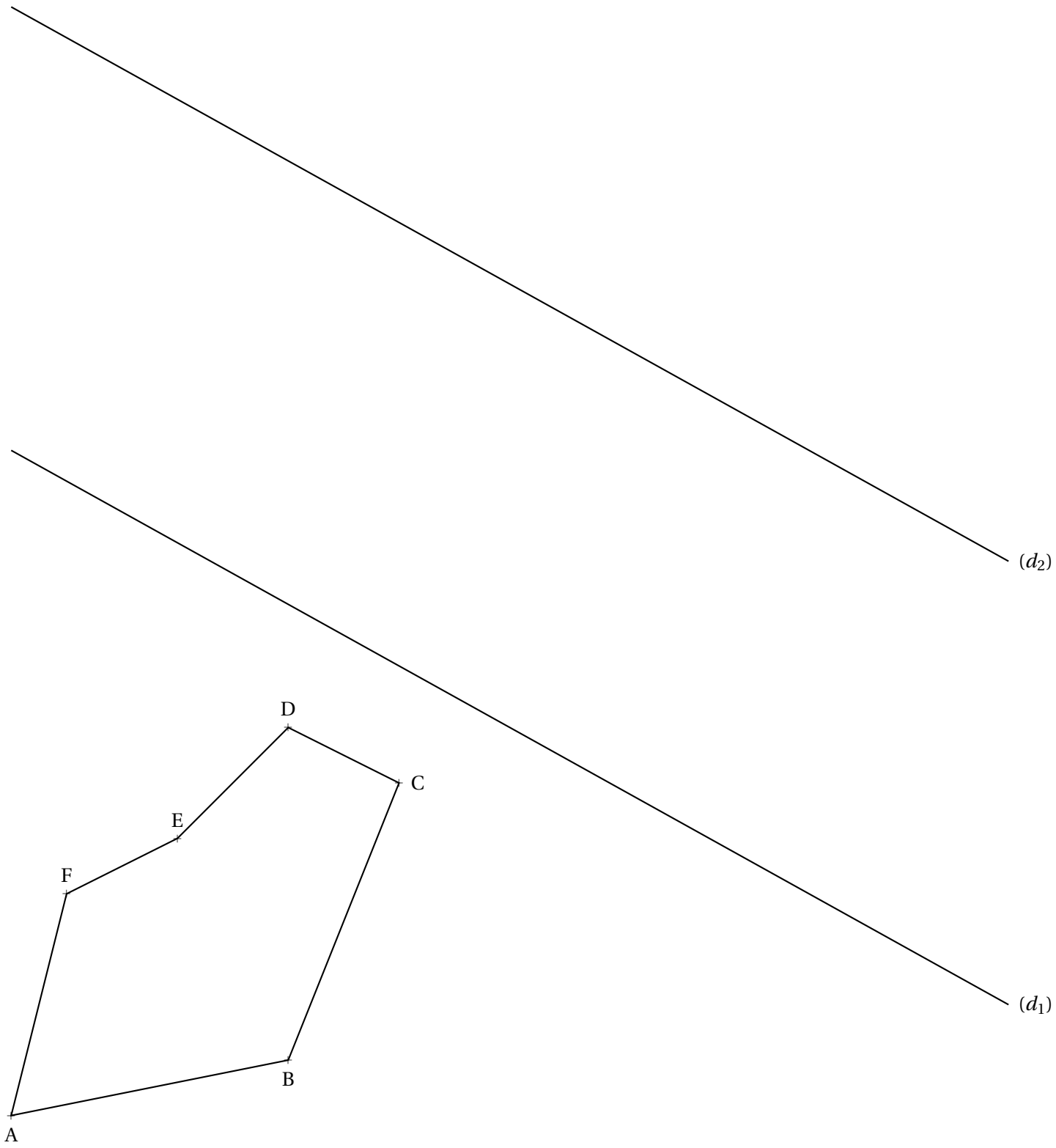

Quatrieme

Voici un hexagone ABCDEF et deux axes de symétries (d_1) et (d_2).
Tracer le symétrique A′B′C′D′E′F′ de ABCDEF par rapport à (d_1) puis A″B″C″D″E″F″ symétrique de A′B′C′D′E′F′ par rapport à (d_2).

Deux symétries axiales consécutives — Épisode 1 —

Correction

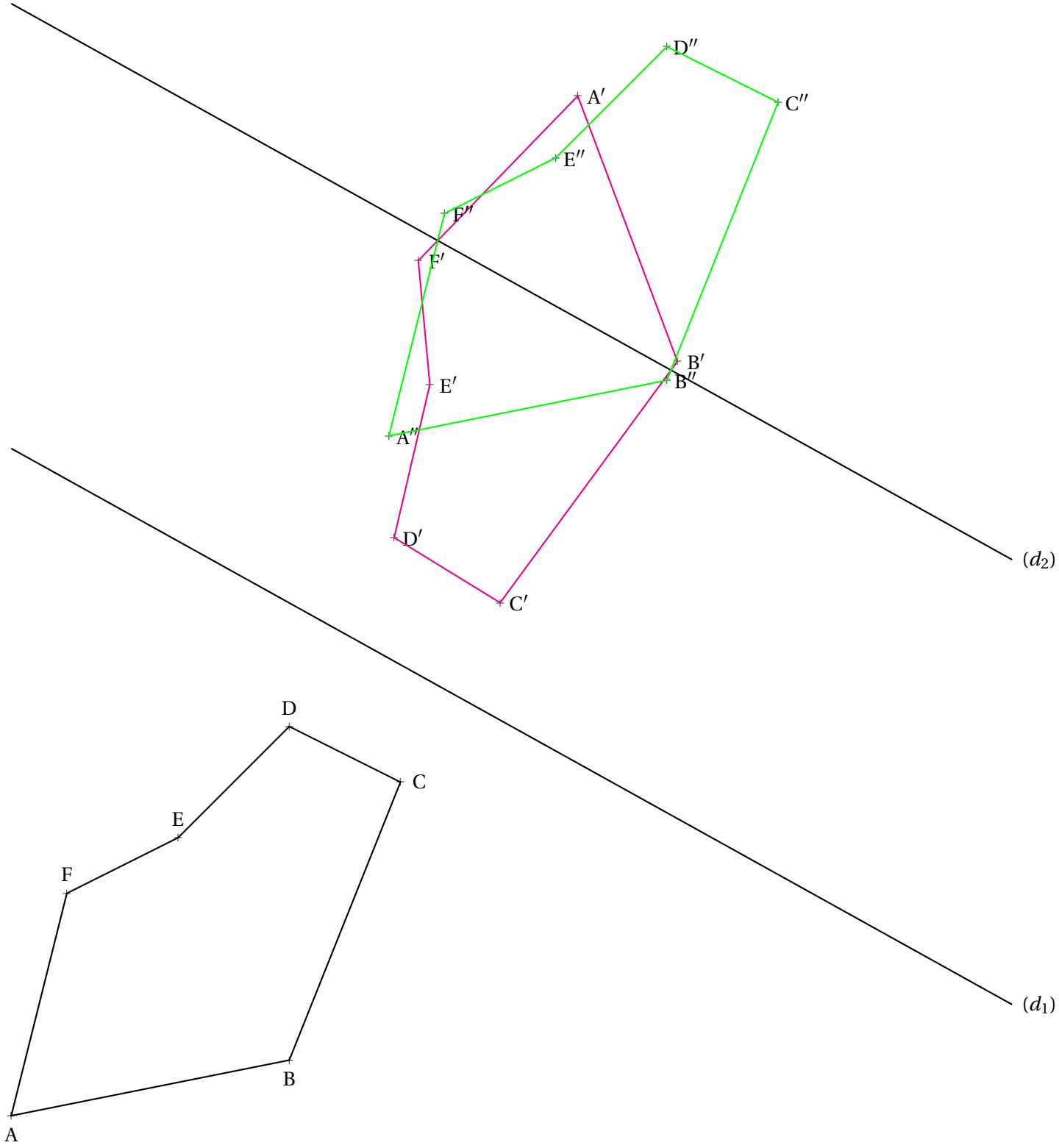

Deux symétries axiales consécutives — Épisode 2

Quatrieme

Voici un hexagone ABCDEF et deux axes de symétries (d_1) et (d_2).
Tracer le symétrique A′B′C′D′E′F′ de ABCDEF par rapport à (d_1) puis A″B″C″D″E″F″ symétrique de A′B′C′D′E′F′ par rapport à (d_2).

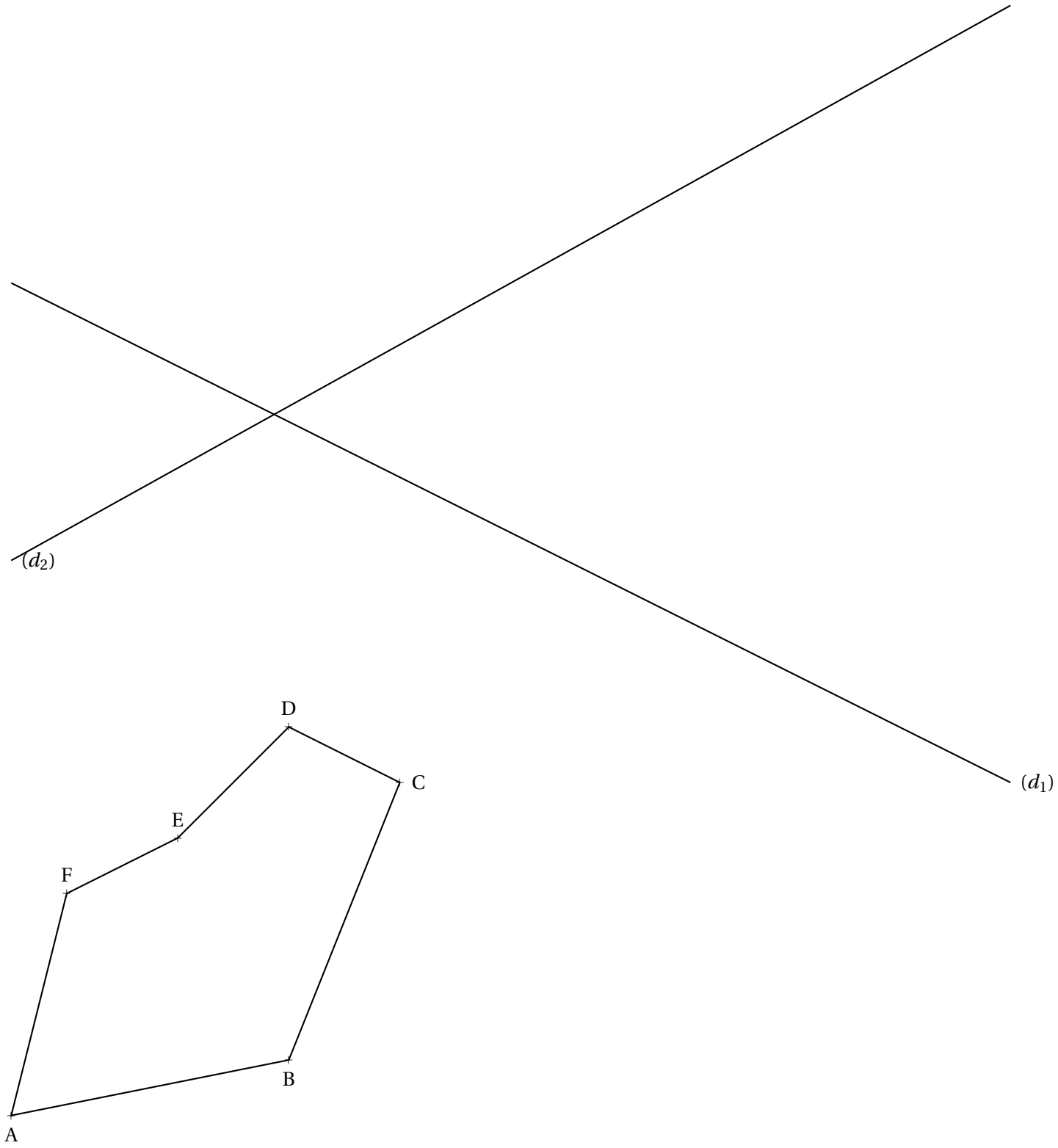

Correction

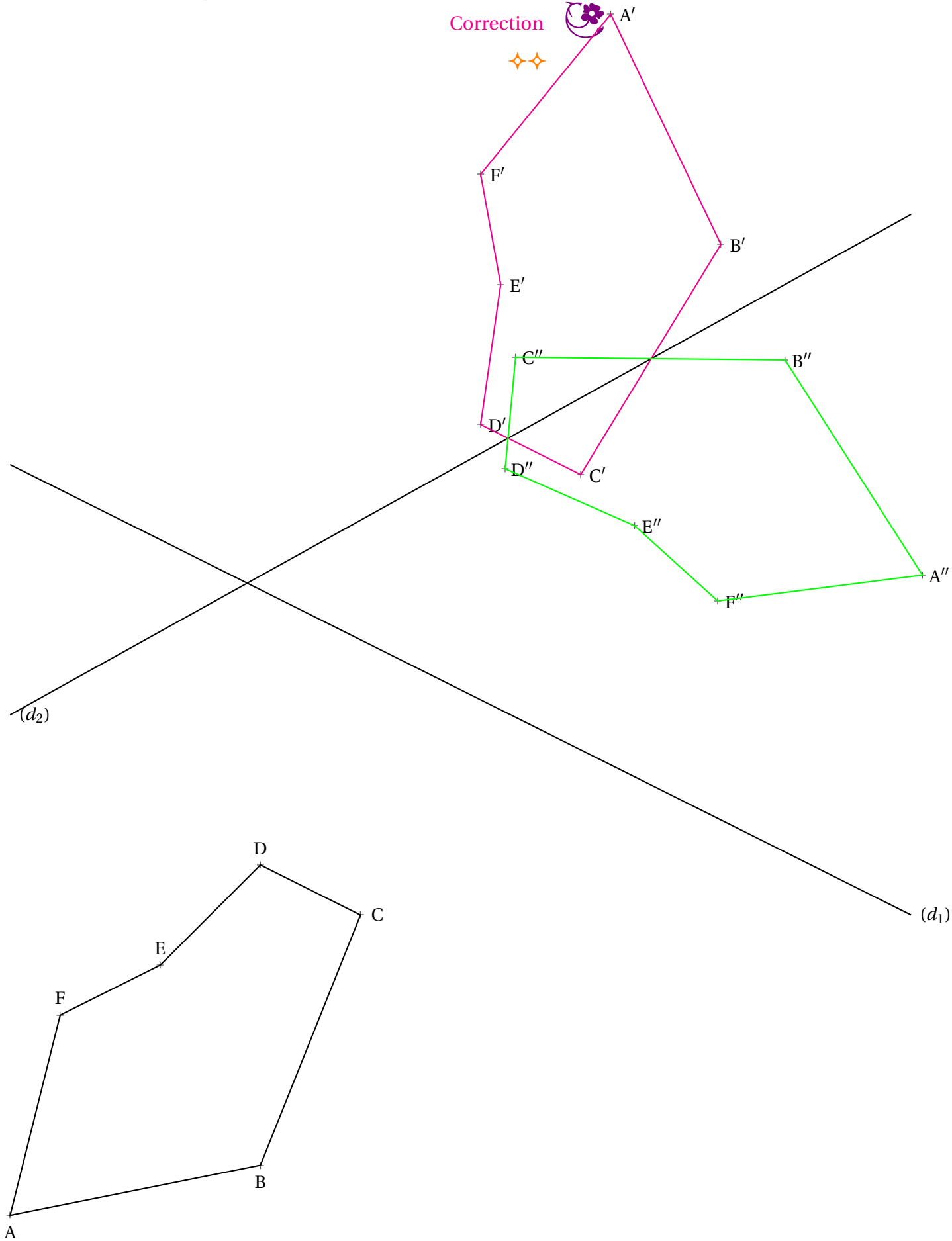

SITUATION INITIALE : **Deux symétries axiales consécutives**

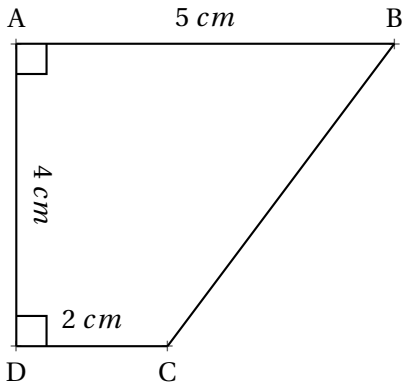

1.

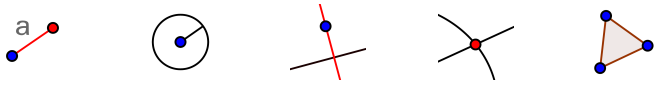

Tracer le quadrilatère ABCD ci-contre dans le logiciel Geogebra.

2.

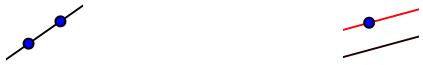

Tracer deux droites (UV) et (XY) parallèles qui ne coupent pas le quadrilatère ABCD.

3.

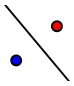

En utilisant la fonction Symétrie axiale de Geogebra, tracer le symétrique de ABCD par rapport à l'axe (UV). On appelle A′B′C′D′ ce quadrilatère.

4. Tracer le symétrique de la figure A′B′C′D′ par rapport à l'axe (XY). On appelle A″B″C″D″ ce quadrilatère.

5. Sans effacer le quadrilatère A′B′C′D′, supprimer son affichage à l'écran.

6. Observer les quadrilatères ABCD et A″B″C″D″ en déplaçant la position des deux droites parallèles (UV) et (XY). Comment pouvez-vous décrire la transformation géométrique qui permet de passer directement de la figure ABCD à la figure A″B″C″D″ ?

7.

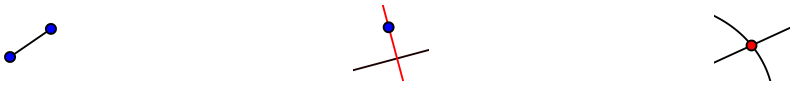

Tracer les segments [AA″], [BB″], [CC″] et [DD″]. Tracer une perpendiculaire aux droites (UV) et (XY).
<F2>On note M l'intersection de cette perpendiculaire avec (UV) et N l'intersection avec (XY).

Quelle remarque pouvez-vous faire ?

8.

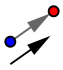

Sans effacer le quadrilatère A″B″C″D″ supprimer son affichage à l'écran.
Utiliser la fonction translation de Geogebra pour obtenir la même figure sans utiliser les symétries axiales précédentes.

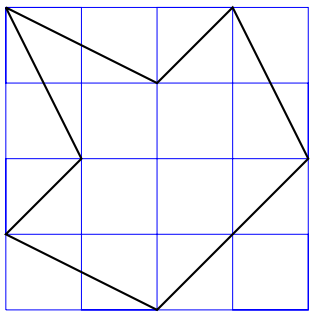

Bonus : Reproduire la figure suivante dans Géogebra :

En utilisant la fonction translation de Géogebra, construire le pavage suivant :

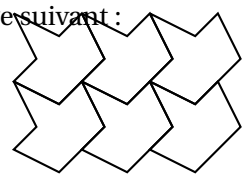

SITUATION INITIALE : Pavage du plan

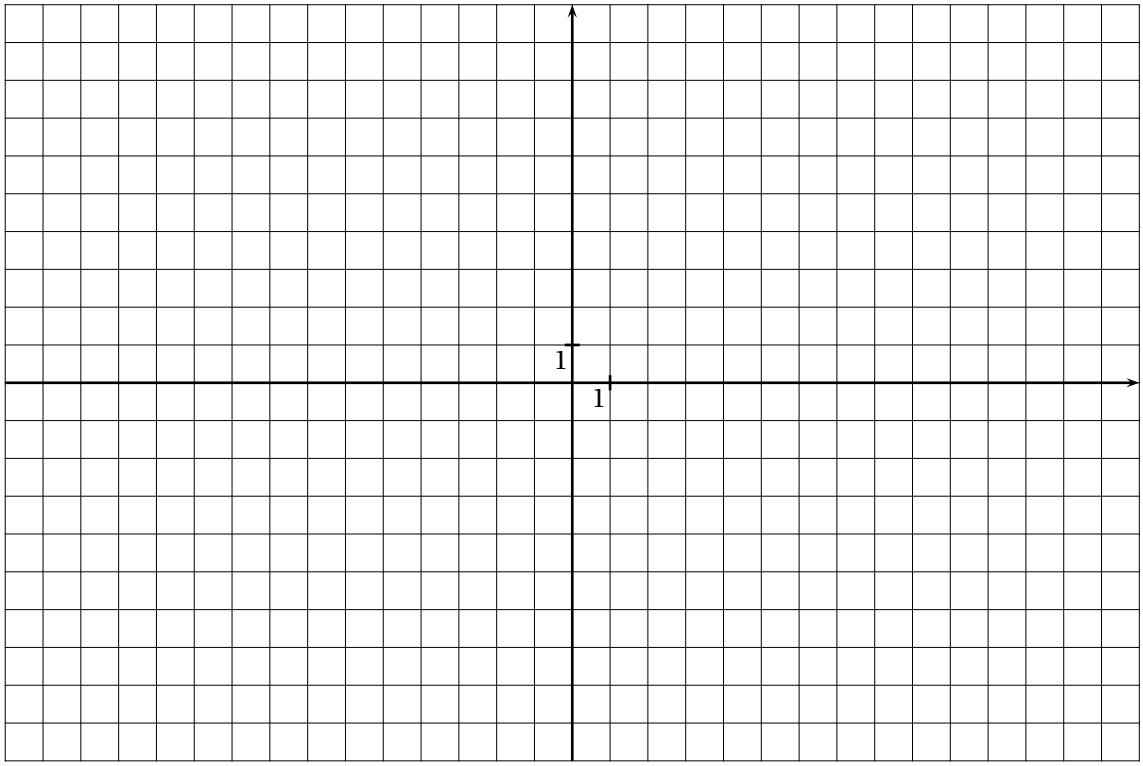

1. Dans le repère orthonormé ci-dessus, placer les points suivants :

A$(-2,-1)$ — B$(-3,1)$ — C$(-1,2)$ — D$(3,0)$ — E$(5,1)$ — F$(6,-1)$ — G$(5,-3)$ – H$(3,-2)$ — I$(-1,-4)$ — J$(-3,-3)$

2. Tracer le polygone ABCDEFGHIJ.

3. Tracer le polygone obtenu après translation du polygone de départ par la translation qui transforme A en F.

4. Indiquer sur votre cahier les coordonnées de ces 10 nouveaux points.

5. Quel est le lien entre les coordonnées des points de départ et les coordonnées des points obtenus à la question **3.**

6. Tracer le polygone obtenu après la translation du polygone de départ par la translation qui transforme I en D.

7. Tracer le polygone obtenu après avoir effectué les opérations suivantes sur les coordonnées des points de départ :

— Soustraire 4 aux ordonnées ;

— Ajouter 4 aux abscisses.

Quelle transformation géométrique permet de passer de la figure de départ à cette figure ?

8.

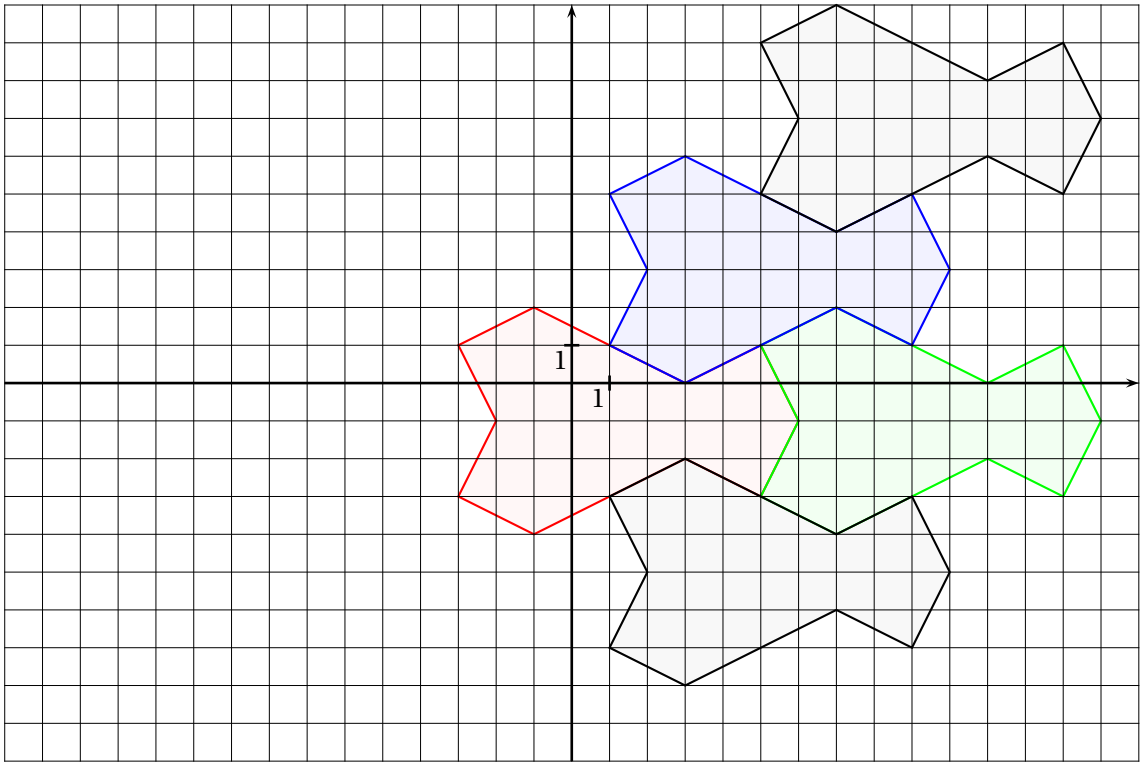

Tracer le polygone obtenu après avoir effectué les opérations suivantes sur les coordonnées des points de départ :

— Ajouter 8 aux abscisses ;

— Ajouter 8 aux ordonnées.

Quelle transformation géométrique permet de passer de la figure de départ à cette figure ?

1
1

Informations légales

- **Auteur :** Fabrice ARNAUD
- **Web :** pi.ac3j.fr
- **Mail :** contact@ac3j.fr

- **Dernière modification :** 8 février 2024 à 6:21

Ce document a été écrit pour LaTeXavec l'éditeur Vim 9.0.1000-4.
Il a été compilé sous Linux Ubuntu Lunar 23.04 avec la distribution TeX Live 2022.20230122-2 et pdfTeX 3.141592653-2.6-1.40.24.

Pour compiler ce document, un fichier comprennant la plupart des macros est nécessaires. Ce fichier, Entete.tex, est encore trop mal rédigé pour qu'il puisse être mis en ligne. Il est en cours de réécriture et permettra ensuite le partage des sources dans de bonnes conditions.
Le fichier source a été réalisé sous Linux Ubuntu avec l'éditeur Vim. Il utilise une balise spécifique à Vim pour permettre une organisation du fichier sous forme de replis. Cette balise %{{{ ... %}}} est un commentaire pour LaTeX, elle n'est pas nécessaire à sa compilation. Vous pouvez l'utiliser avec Vim en lui précisant que ce code defini un repli. Je vous laisse consulter la documentation officielle de Vim à ce sujet.

Licence CC BY-NC-SA 4.0

Attribution
Pas d'Utilisation Commerciale
Partage dans les Mêmes Conditions 4.0 International

Ce document est placé sous licence CC-BY-NC-SA 4.0 qui impose certaines conditions de ré-utilisation.

Vous êtes autorisé à :

Partager — copier, distribuer et communiquer le matériel par tous moyens et sous tous formats

Adapter — remixer, transformer et créer à partir du matériel

L'Offrant ne peut retirer les autorisations concédées par la licence tant que vous appliquez les termes de cette licence.

Selon les conditions suivantes :

Attribution — Vous devez créditer l'Œuvre, intégrer un lien vers la licence et indiquer si des modifications ont été effectuées à l'Œuvre. Vous devez indiquer ces informations par tous les moyens raisonnables, sans toutefois suggérer que l'Offrant vous soutient ou soutient la façon dont vous avez utilisé son œuvre.

Pas d'Utilisation Commerciale — Vous n'êtes pas autorisé à faire un usage commercial de cette Œuvre, tout ou partie du matériel la composant.

Partage dans les Mêmes Conditions — Dans le cas où vous effectuez un remix, que vous transformez, ou créez à partir du matériel composant l'Œuvre originale, vous devez diffuser l'œuvre modifiée dans les même conditions, c'est à dire avec la même licence avec laquelle l'œuvre originale a été diffusée.

Pas de restrictions complémentaires — Vous n'êtes pas autorisé à appliquer des conditions légales ou des mesures techniques qui restreindraient légalement autrui à utiliser l'Oeuvre dans les conditions décrites par la licence.

Consulter : `https://creativecommons.org/licenses/by-sa/4.0/deed.fr`

Comment créditer cette Œuvre ?

Ce document, , a été crée par **Fabrice ARNAUD (contact@ac3j.fr)** le 8 février 2024 à 6:21.
Il est disponible en ligne sur **pi.ac3j.fr**, **Le blog de Fabrice ARNAUD**.
Adresse de l'article : .